1. অলিম্পিক-এর প্রতীকে পাঁচটি রঙের রিংয়ের কোনটি এশিয়া মহাদেশের প্রতিনিধিত্ব স্বরূপ?

Ans: হলুদ

2. কোন দেশ রাষ্ট্রসংঘের নিরাপত্তা পরিষদে 2021 সালের আগস্ট মাসে সভাপতি রূপে নির্বাচিত হয়েছে?

Ans: ভারতবর্ষ

3. ক্লোরোফিলে (chlorophyll) নিম্নোক্ত কোন ধাতুটি বর্তমান?

Ans: ম্যাগনেশিয়াম

4. লেন্সের ক্ষমতার (power) একক কী?

Ans: ডায়পটার

5. কোন সভ্যতার অধিবাসীরা প্রথম নিকাশি ব্যবস্থার প্রচলন করেন?

Ans: সিন্ধু সভ্যতা

1. ओलम्पिक को पाँचवटा गोला चक्रहरू (colour of five rings) मध्ये कुनचाहिं चक्रले एशिया महादेशको प्रतिनिधित्व गर्दछ?

Ans: पहेंलो

2. अगस्त 2021 को लागी संयुक्त राष्ट्र सुरक्षा परिषदको अध्यक्ष पदको निम्ति कुन देशको चयन गरिएको छ?

Ans: भारत

3. निम्नलिखित धातुहरू मध्ये कुन धातु क्लोरोफिल (chlorophyll) मा पाइन्छ?

Ans: म्याग्नेशियम

4. लेन्सको शक्तिको (power) एकाइ के हो?

Ans: डायोप्टर

5. संसारको सबैभन्दा पहिलो जल निकासी प्रणाली कुन सभ्यता द्वारा बनाईएको थियो?

Ans: सिन्धु घाटी सभ्यता

6. গুপ্ত সাম্রাজ্যের সরকারি ভাষা কী ছিল?

Ans: সংস্কৃত

7. ভারতীয় জাতীয় কংগ্রেসের একমাত্র কোন অধিবেশনে মহাত্মা গান্ধী সভাপতিত্ব করেছিলেন?

Ans: বেলগাঁও

8. 2020 সালে সাহিত্যে নোবেল পুরস্কার কে জিতেছিলেন?

Ans: লুইস গ্লাক (Louis Gluck)

9. উইংস অফ ফায়ার (Wings of Fire) কার আত্মজীবনী?

Ans: এ পি জে আব্দুল কালাম

10. নিম্নোক্ত কোন শাস্ত্রীয় নৃত্যশৈলীর (Dance form) নাম যে গ্রাম থেকে তার সৃষ্টি তার নামে নামকরণ করা হয়েছে?

Ans: কুচিপুড়ি

6. गुप्तवंशको (Gupta dynasty) शासन कालमा अधिकारिक भाषा के थियो?

Ans: संस्कृत

7. भारतीय राष्ट्रीय कांग्रेस को कुन एकमात्र अधिवेशनमा महात्मा गाँधीले अध्यक्षता गरेका थिए?

Ans: बेलगाम

8. 2020 को साहित्यमा नोबेल पुरस्कार विजेता को थिए?

Ans: लुईस ग्लुक (Louis Gluck)

9. विंग्स अफ फायर (Wings of Fire) कसको आत्मकथा हो?

Ans: ए पी जे अब्दुल कलाम

10. निम्नलिखित कुन शास्त्रीय नृत्य शैलिको (Dance form) नामकरण उत्पन्न भएको गाँउको नाम माथि राखिएको छ?

Ans: कुचीपुडी

11. নিম্নোক্ত কোনটি একটি Operating System (OS) নয়?

Ans: ওরাকল (Oracle)

11. निम्नलिखित मध्ये कुनचाहिं ओपरेटिंग सिस्टम (Operating System) होइन?

Ans: ओरेकल (Oracle)

12. নিম্নোক্ত কোন অঙ্গটি স্বয়ংক্রিয় (Autonomous) স্নায়ুতন্ত্রের (Nervous System) দ্বারা নিয়ন্ত্রিত নয়?

Ans: চক্ষু (Eye)

12. कुन अंग स्नायु प्रणाली (Nervous System) द्वारा नियन्त्रित हुँदैन?

Ans: आँखा (Eye)

13. L.P.G. সিলিন্ডারে নিম্নোক্ত কোন গ্যাস থাকে?

Ans: বিউটেন ও প্রোপেন

13. L.P.G. सिलिन्डरमा कुनचाहिं ग्यास पाइन्छ?

Ans: ब्यूटेन र प्रोपेन

14. নিম্নোক্ত কোনটি শক্তির (energy) একক নয়?

Ans: পাস্কাল (Pascal)

14. निम्नलिखित मध्ये कुनचाहिं ऊर्जा (energy) को एकाइ होइन?

Ans: पास्कल (Pascal)

15. সিনেমা হলে প্রোজেক্টর (Projector) রূপে কোন লেন্স ব্যবহৃত হয়?

Ans: উত্তল লেন্স (Convex lens)

15. चलचित्र प्रोजेक्टरमा (Projector) कुन प्रकारको लेन्स प्रयोग गरिन्छ?

Ans: उत्तल लेन्स (Convex lens)

16. যদি পৃথিবীর চারিদিকে বায়ুমণ্ডল না থাকত, তবে পৃথিবী কেমন হত?

Ans: অত্যধিক শীতল

17. নিম্নোক্ত কোন তারিখে ভারতের সংবিধান গৃহীত (adopted) হয়েছিল?

Ans: নভেম্বর 26, 1949

18. সিন্ধু সভ্যতার উল্লেখযোগ্য বন্দর কোনটি ছিল?

Ans: লোথাল

19. বৌদ্ধ ধর্মগ্রন্থ 'ত্রিপিটক' কোন লিপিতে লেখা?

Ans: পালি

20. কত সালে সর্বভারতীয় কিষান সভা প্রতিষ্ঠিত হয়েছিল?

Ans: 1936

16. यदि पृथ्वीको वरिपरि वायुमण्डल नभएको भए कस्तो हुन्थ्यो?

Ans: धेरै चिसो

17. भारतको संविधान कहिले ग्रहण (adopted) गरियो?

Ans: नोभेम्बर 26, 1949

18. सिन्धु घाटीको प्रमुख बन्दरगाह कुन थियो?

Ans: लोथल

19. बौद्ध धर्मग्रन्थ 'त्रिपिटक' कुन लिपिमा लेखिएको थियो?

Ans: पाली

20. कुन वर्षमा अखिल भारतीय किसान सभाको गठन भएको थियो?

Ans: 1936

21. 'Amphan' নামটি কোন দেশ দিয়েছিল?

Ans: থাইল্যান্ড

22. 2020 টোকিও অলিম্পিকে জ্যাভলিনে স্বর্ণপদকজয়ী নীরজ চোপড়া নিম্নোক্ত কোন স্থানের অধিবাসী?

Ans: পানিপথ

23. মার্কিন যুক্তরাষ্ট্রের উপরাষ্ট্রপতির নাম কী?

Ans: কমলা হ্যারিস

24. 2023 সালের পুরুষদের ক্রিকেট বিশ্বকাপ (ICC Mens Cricket World Cup, 2023) কোন দেশে অনুষ্ঠিত হবে?

Ans: ভারতবর্ষ

25. কোন দিনটি পশ্চিমবঙ্গে পুলিশ দিবস (Police Day) রূপে পালিত হয়?

Ans: 1 সেপ্টেম্বর

21. 'Amphan' को नामकरण कुनचाहिं देश द्वारा गरिएको थियो?

Ans: थाईल्याण्ड

22. 2020 टोकियो ओलम्पिकमा भाला फेंक्ने खेल (Javelin Throw) स्वर्ण बिजेता निरज चोपड़ा कुन ठाउँका का वासिन्दा हुन्?

Ans: पानिपत

23. संयुक्त राष्ट्र अमेरिका को वर्तमान उपराष्ट्रपति को नाम के हो?

Ans: कमला हैरिस

24. कुन देशले 2023 सालमा आईसीसी पुरुष क्रिकेट विश्वकप (ICC Mens Cricket World Cup, 2023) को आयोजना गर्ने छ?

Ans: भारत

25. पश्चिम बंगालमा कुन दिनलाई 'पुलिस दिवस' (Police Day) को रूपमा मनाईन्छ?

Ans: 1 सेप्टेम्बर

26. পশ্চিমবঙ্গের দীর্ঘতম সেতু কোনটি?

Ans: জয়ী সেতু

27. বক্সা ব্যাঘ্র সংরক্ষণ প্রকল্প (Buxa Tiger Reserve) পশ্চিমবঙ্গের কোন জেলায় অবস্থিত?

Ans: আলিপুরদুয়ার

28. 10° চ্যানেল (10° channel) নিম্নোক্ত কোন দুটির মাঝখান দিয়ে গেছে?

Ans: আন্দামান ও নিকোবর দ্বীপপুঞ্জ

29. নিম্নোক্ত কোনটি রবিশস্য নয়?

Ans: তুলা

30. কোন সালে ভারত প্রথম T-20 বিশ্বকাপ জয়ী হয়েছিল?

Ans: 2007

26. पश्चिम बंगालको सबैभन्दा लामो पुल कुन हो?

Ans: जोयि पुल

27. बक्सा टाइगर रिजर्व (Buxa Tiger Reserve) पश्चिम बंगालका कुन जिल्लामा अवस्थित छ?

Ans: अलीपुरद्वार

28. 10° च्यानल (10° channel) निम्नलिखित कुनचाहिं टापुको वीचमा अवस्थित छ?

Ans: अण्डमान र निकोबार टापु

29. कुनचाहिं रवि फसल होइन?

Ans: कपास

30. भारतले पहिलो T-20 विश्वकप कहिले जितेको थियो?

Ans: 2007

31. 2020 সালে তিরন্দাজিতে দ্রোণাচার্য পুরস্কার কে লাভ করেন?

Ans: ধর্মেন্দ্র তিওয়ারি

32. কলমকারি চিত্রশৈলী (painting) কোন রাজ্যে উৎপত্তি হয়েছিল?

Ans: অন্ধ্রপ্রদেশ

33. নিম্নোক্ত কোনটি কম্পিউটারে স্থায়ীভাবে তথ্য সংরক্ষণ (Data Store) করে?

Ans: ROM

34. C++ কী?

Ans: একটি প্রোগ্রামিং ল্যাংগুয়েজ

35. SVEEP Program কী?

Ans: Systematic Voters' Education and Electoral Participation Program

31. तीरंदाजीमा द्रोणाचार्य पुरस्कार 2020 को विजेता को हुन्?

Ans: धर्मेन्द्र तिवारी

32. कलमकारी चित्रकला (painting) कुन राज्य बाट उत्पन्न भएको हो?

Ans: आन्ध्रप्रदेश

33. कम्प्युटरको कुन भागमा स्थायी डाटा संग्रह (Data Store) गरिन्छ?

Ans: ROM

34. C++ के हो?

Ans: एक प्रोग्रामिंग लैंगुएज

35. SVEEP Program के हो?

Ans: Systematic Voters' Education and Electoral Participation Program

36. কোন মশা ডেঙ্গি (Dengue) রোগ ছড়ায়?
Ans: এডিস

37. কোন বছর পশ্চিমবঙ্গে 'কন্যাশ্রী' প্রকল্প চালু হয়েছিল?
Ans: 2012

38. অজাতশত্রু কোন মহাজনপদের অধিপতি ছিলেন?
Ans: মগধ

39. কোন মোগল সম্রাট দীন-ই-ইলাহি প্রচলন করেন?
Ans: আকবর

40. 1857 সালের মহাবিদ্রোহের সময় কানপুরে কে বিদ্রোহীদের নেতৃত্ব দিয়েছিলেন?
Ans: নানা সাহিব

36. कुनचाहिं लामखुट्टेले डेंगु (Dengue) फैलाउँछ?
Ans: एडिस

37. पश्चिम बंगालमा 'कन्याश्री' प्रकल्प कहिले शुरू भएको थियो?
Ans: 2012

38. अजातशत्रु कुन महाजनपदका शासक थिए?
Ans: मगध

39. दीन-ए-इलाही को स्थापना कुन मुगल सम्राटले गरेका थिए?
Ans: अकबर

40. 1857 को विद्रोह को बेलामा कानपुरमा विद्रोही को नेतृत्व कसले गरेका थिए?
Ans: नाना साहिब

41. ভারতীয় জাতীয় কংগ্রেসের কোন অধিবেশনে 'পূর্ণ স্বরাজ'-এর অঙ্গীকার নেওয়া হয়েছিল?

Ans: লাহোর (1930)

42. জাতীয় প্ল্যানিং কমিশন (Planning Commission) কোন সালে স্থাপিত হয়?

Ans: 1950

43. কেরালায় নতুন ফসল তোলার উৎসবের নাম কী?

Ans: ওনাম

44. হিন্দি সিনেমা জগতে কোন অভিনেতা 'দাদামণি' নামে জনপ্রিয় ছিলেন?

Ans: অশোক কুমার

45. প্রখ্যাত বাংলা উপন্যাস 'প্রথম প্রতিশ্রুতি' কার লেখা?

Ans: আশাপূর্ণা দেবী

41. भारतीय राष्ट्रिय कांग्रेस को कुन अधिवेशनमा 'पूर्ण स्वराज' को प्रस्ताव पारित भएको थियो?

Ans: लाहौर (1930)

42. भारतीय योजना आयोगको (Planning Commission) स्थापना कहिले भएको थियो?

Ans: 1950

43. केरला को फसल महोत्सव को नाम के हो?

Ans: ओणम

44. हिन्दी फिल्म जगतमा कुन अभिनेता 'दादामोनी' को नाममा प्रसिद्ध थिए?

Ans: अशोक कुमार

45. प्रसिद्ध बंगाली उपन्यास 'प्रथम प्रतिश्रुति' को लेखक को नाम के हो?

Ans: आशापूर्ण देवी

46. টোকিও অলিম্পিকে পদকজয়ী লভলীনা বরগোঁহাই কোন রাজ্যের বাসিন্দা?

Ans: আসাম

47. HIDCO-র সম্পূর্ণ রূপ কী?

Ans: Housing Infrastructure Development Corporation

48. পশ্চিমবঙ্গের রাজ্য পশু (State animal) কী?

Ans: মেছো বিড়াল

49. নিম্নলিখিতের মধ্যে কোনটি পশ্চিমবঙ্গে দিনেমার (Denmark) উপনিবেশ ছিল?

Ans: শ্রীরামপুর, হুগলি

50. বাংলার রেনেসাঁসের জনক বলে কাকে অভিহিত করা হয়?

Ans: রাজা রামমোহন রায়

46. टोकिओ ओलम्पिक पदक विजेता लवलिना बर्गोंहाई कुन राज्यका हुन्?

Ans: असम

47. HIDCO को विस्तृत रूप के हो?

Ans: Housing Infrastructure Development Corporation

48. पश्चिम बंगालको राज्य पशु (State animal) के हो?

Ans: फिशिंग कैट

49. निम्नलिखित मध्ये पश्चिम बंगालमा डेनिस (Denmark) कालोनी कुन थियो?

Ans: श्रीरामपुर, हुगली

50. बंगालमा पुनर्जागरणको पिता कसलाई मानिन्छ?

Ans: राजा राममोहन राय

51. প্রশ্নবোধক স্থানে কী বসবে?

3F, 6G, 11I, 18L, ?

Ans: 27P

52. প্রশ্নবোধক স্থানে কী বসবে?

	?	
14	154	196
	121	

Ans: 11

53. ভদ্রলোককে দেখিয়ে মহিলা বললেন,"উনি আমার মায়ের মার একমাত্র পুত্র"। ভদ্রমহিলা ভদ্রলোকের কে হন?

Ans: বোনঝি (Niece)

54. অসম (odd) শব্দটি চিহ্নিত করুন ঃ

Ans: Trivial

51. प्रश्न चिन्हमा के आउनेछ?

3F, 6G, 11I, 18L, ?

Ans: 27P

52. प्रश्न चिन्हमा के आउनेछ?

	?	
14	154	196
	121	

Ans: 11

53. एक जना पुरुषको परिचय दिँदै महिलाले भनिन्, ''उनी मेरो आमाको आमाको एक्लो छोरो हुन्।'' महिला पुरुषको के पर्छ?

Ans: भतीजी (Niece)

54. अनौठो (odd) शब्दलाई चिह्नित गर्नुहोस् :

Ans: Trivial

55. সঠিক বিকল্পকে চিহ্নিত করুন ঃ

Carnivorous : Tiger : Wolf

Ans: Student : Boy : Girl

56. লক্ষ্মণ আমার বাড়ি থেকে 15 কিমি পশ্চিমে গেল। তারপর বাঁ দিকে ঘুরে 20 কিমি হাঁটল। সে এরপর পূর্বদিকে 25 কিমি গেল এবং শেষে বাঁ দিকে ঘুরে 20 কিমি গেল। বর্তমানে লক্ষ্মণ আমার বাড়ি থেকে কতদূরে রয়েছে?

Ans: 10 কিমি

57. PORTER শব্দটিকে যদি কোনো সাংকেতিক ভাষায় MBNZQN লেখা হয়, তবে REPORT কীভাবে লেখা হবে?

Ans: NQMBNZ

58. নীচের কোনটি প্রদত্ত শব্দের প্রতিবিম্ব (Image)?

EFFECTIVE

Ans: 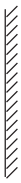

55. सही विकल्प खोज्नुहोस् :

Carnivorous : Tiger : Wolf

Ans: Student : Boy : Girl

56. लक्ष्मण मेरो घरबाट 15 km पश्चिम तर्फ लागे पछि, उनि बायाँपटि फर्केर 20 km हिँड़न लागे। त्यस पछि उनि फेरि 25 km पूर्वतिर फर्केर हिँड़न लागे र अन्तमा बायाँ तर्फ लागि उनि 20 km हिँड़न थाले। वर्तमानमा लक्ष्मण मेरो घरबाट कति टाड़ो छ?

Ans: 10 km

57. यदि PORTER शब्दको संकेतिकरण MBNZQN हो भने, REPORT को संकेतिकरण के हुनसक्छ?

Ans: NQMBNZ

58. निम्नलिखित शब्दलाई अहिनामा प्रतिविम्ब (Image) कस्तो देखिन्छ?

EFFECTIVE

Ans: 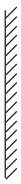

59. প্রশ্নবোধক স্থানে কী বসবে?

48, 24, 96, 48, 192, ?

Ans: 96

60. প্রশ্নবোধক স্থানে কী বসবে?

A, I, P, V, A, E, ?

Ans: H

61. প্রশ্নবোধক স্থানে কী বসবে?

BMX, DNW, FOV, ?

Ans: HPU

62. নীচের সিরিজটির শূন্যস্থানগুলি পর পর কোন বর্ণমালা দিয়ে পূর্ণ করলে তা একটি নির্দিষ্ট নিয়ম মেনে চলবে?

a ___ bc ___ a ___ bcda ___ ccd ___ bcd ___

Ans: adbbad

59. प्रश्न चिन्हमा के आउनेछ?

48, 24, 96, 48, 192, ?

Ans: 96

60. प्रश्न चिन्हमा के आउनेछ?

A, I, P, V, A, E, ?

Ans: H

61. प्रश्न चिन्हमा के आउनेछ?

BMX, DNW, FOV, ?

Ans: HPU

62. निम्नलिखित शृंखला कुन वर्णमालाको नियम मानि पूर्ण गर्न सकिन्छ?

a ___ bc ___ a ___ bcda ___ ccd ___ bcd ___

Ans: adbbad

63. A, B-এর ভাই। B, C-এর কন্যা এবং D হল A-র পিতা। তাহলে C, D-এর কে হন?

Ans: স্ত্রী

64. P, Q, R, S এবং T একটি বৃত্তাকার টেবিলকে ঘিরে বসে আছে। R, P-এর ডানদিকে এবং S-এর বাঁদিক থেকে দ্বিতীয় স্থানে বসে আছে। T, P ও S-এর মাঝখানে বসেনি। তাহলে কে R-এর বাঁদিক থেকে দ্বিতীয় স্থানে বসে আছে?

Ans: Q

65. রীনার বয়স সুনীতার বয়সের দ্বিগুণ। নমিতা শ্রাবণীর থেকে বয়সে ছোট, আবার শ্রাবণী সুনীতার থেকে বয়সে বড়। কাকলীর বয়স শ্রাবণীর বয়সের দ্বিগুণ হলে, কে বয়সের হিসাবে মধ্যমস্থানে আছে?

Ans: শ্রাবণী

66. নীচের সংখ্যার সিরিজে, কতবার 1, 3 এবং 7 একসাথে আছে যেখানে 7 মাঝখানে এবং 1 ও 3 তার দুপাশে বসেছে?

2 9 7 3 1 7 3 7 7 1 3 3 1 7 3 8 5 7 1 3 7 7 1 7 3 9 0 6

Ans: 3

63. A, B को भाई हो, B, C को छोरी हुन् र D चै A को बुबा हुन् भने C र D को सम्बन्ध के हो?

Ans: श्रीमती

64. P, Q, R, S र T एक गोलाकार टेबलको वरिपरि बसिरहेका छन्। R, P को दाइने तर्फ छ र S को बायाँतर्फ बाट दोस्त्रो स्थानमा बसेका छन्। T, P र S को बीचमा वसेका हैन। त्यसोभा, R को बायाँतर्फ बाट दोस्त्रो स्थानमाको बसेका छन्?

Ans: Q

65. रीना को उमेर सुनीताको भन्दा दुईगुण छ। नमिता श्रावणी भन्दा उमेरमा सानो छन् र श्रावणी सुनीता भन्दा उमेरमा ठुलो छन्। यदि काकलि को उमेर श्रावणी भन्दा दुईगुण छ भने, उमेर अनुसार बिचमा को छ?

Ans: श्रावणी

66. निम्नलिखित संख्याको शृंखलामा कती पटक 1, 3 र 7 एकै संग छ जहाँ 7 चाहिं बीचमा र 1 वा 3 चाहिं 7 को कुनै तर्फ पाइन्छ?

2 9 7 3 1 7 3 7 7 1 3 3 1 7 3 8 5 7 1 3 7 7 1 7 3 9 0 6

Ans: 3

67. রবির জন্মদিন বুধবার। গোপালের জন্মদিন রবির জন্মদিনের 50 দিন পর হলে, গোপালের জন্মদিন কবে?

Ans: বৃহস্পতিবার

68.

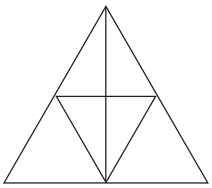

নীচের ছবিটিতে কতগুলি ত্রিভুজ (triangle) আছে?

Ans: 13

69. নীচের কোন ছবিটি মহিলা, মা ও ইঞ্জিনিয়ারদের সম্পর্ক নির্দেশ করবে?

Ans: 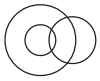

67. रवि को जन्मदिन बुधबार हो भने, गोपाल को जन्मदिन रवि को जन्मदिन भन्दा 50 दिन पछि आउँछ। गोपालको जन्मदिन कुन दिनमा पर्छ?

Ans: बिहीबार

68.

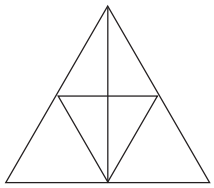

दिइएको चित्रमा कतिवटा त्रिकोणहरू (triangle) छन्?

Ans: 13

69. निम्न चित्रहरू मध्ये कुनचाहिं चित्रले महिला, आमा र ईन्जिनियरहरू को बीच को सम्बन्ध को संकेत गर्दछ?

Ans: 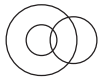

70. নীচের শব্দগুলিকে যদি অভিধানগতভাবে (dictionary) বর্ণমালা অনুযায়ী সাজানো হয়, তাহলে কোন শব্দটি মাঝখানে থাকবে?

Electric, Elector, Electrode, Elect, Electron

Ans: Electric

70. तलदिएका शब्दहरू यदि शब्दकोशझैं (dictionary) वर्णमालाको नियम मानि सजायो भने कुनचाहिं शब्द बीचमा आउने छ?

Electric, Elector, Electrode, Elect, Electron

Ans: Electric

71. যদি K মানে '–' হয়, L মানে '÷' হয়, M মানে '+' হয় এবং D মানে '×' হয়, তবে

117 L 3 K 5 M 12 D 8 = ?

Ans: 130

71. यदि 'K' को अर्थ '–', 'L' को अर्थ '÷', 'M' को अर्थ '+' र 'D' को अर्थ '×' हो भने, तब

117 L 3 K 5 M 12 D 8 = ?

Ans: 130

72.

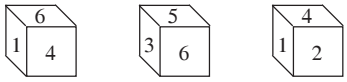

একটি ছক্কার তিনটি অবস্থান নীচে দেওয়া আছে। এর উপর ভিত্তি করে 2 নম্বর-এর বিপরীতে কী আসবে তা নির্ণয় করুন ঃ

Ans: 6

72.

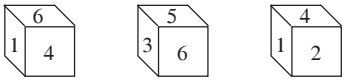

एउटा पासाको तीन स्थिति तलदिएको छ। यसको आधारमा संख्या 2 को विपरीतमा कुन संख्या पाउन सकिन्छ?

Ans: 6

73.

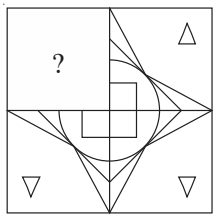

নীচের কোন ছবিটি প্রশ্নবোধক স্থানে বসলে মূল ছবিটি সম্পূর্ণ হবে?

Ans: 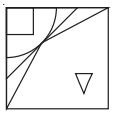

74. প্রদত্ত সমীকরণে '$*$' স্থানে কী বসবে?

$16 * 4 * 5 * 14 * 6$

Ans: $\div \times = +$

75. TRANSFERENCE শব্দটির বর্ণগুলির সাহায্যে নীচের শব্দগুলির মধ্যে কোন শব্দটি তৈরি করা যাবে না?

Ans: FACTOR

73.

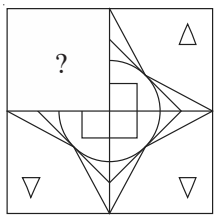

तलदिइएका कुन चित्रचाहिं प्रश्नबोधकमा राखे मूल चित्र पुर्ण हुनेछ?

Ans: 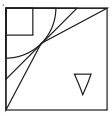

74. दिइएको समीकरण को लागी '$*$' को स्थानमा के आउनेछ?

$16 * 4 * 5 * 14 * 6$

Ans: $\div \times = +$

75. TRANSFERENCE शब्द वर्णमालाको साहयताले निम्नलिखित कुनचाहिं शब्द बनाउन सकिन्दैन्?

Ans: FACTOR

76. একটি ব্যাগে থাকা 50 পয়সা, 25 পয়সা ও 10 পয়সার মুদ্রার সংখ্যার অনুপাত 5 : 8 : 3 এবং মোট টাকার পরিমাণ 144 টাকা। 50 পয়সার মুদ্রার সংখ্যা কয়টি?

Ans: 150

77. একটি দ্রব্য 1754 টাকায় বিক্রি করলে যে টাকা লাভ (profit) হয়, 1492 টাকায় বিক্রি করলে সেই পরিমাণ টাকাই ক্ষতি (loss) হয়। তাহলে দ্রব্যটির ক্রয়মূল্য (cost price) কত?

Ans: 1623 টাকা

78. একটি হোস্টেলে 35 জন ছাত্র ছিল। যদি ছাত্রের সংখ্যা আরও 7 জন বৃদ্ধি (increase) পায় তবে হোস্টেলের মেসের খরচ প্রতিদিন 42 টাকা বৃদ্ধি পায়, কিন্তু মাথাপিছু খরচের গড় (average) 1 টাকা করে কমে (decrease) যায়। তাহলে প্রথমে প্রতিদিনের গড় খরচ কত ছিল?

Ans: 420 টাকা

79. A, B ও C একটি যৌথ ব্যাবসার অংশীদার। A মূলধনের (capital) এক-তৃতীয়াংশ (one-third) দেন, B দেন A এবং C-এর দেওয়া মূলধনের সমান মূলধন। যদি বৎসরান্তে লাভের (profit) পরিমাণ 900 টাকা হয় তবে C কত টাকা লভ্যাংশ পাবেন?

Ans: 150 টাকা

76. एउटा झोलामा 5 : 8 : 3 को अनुपातमा 50 पैसा, 25 पैसा र 10 पैसाको सिक्का छ, जसको जम्मा मूल्य 144 रूपियाँ हो। 50 पैसा सिक्का को संख्या कति हो?

Ans: 150

77. 1754 रूपियाँमा एउटा बस्तु बिक्रि गरेको खण्डमा जुन नाफा (profit) कमाउन सकिन्छ, 1492 रूपियाँमा त्यस बिक्रिगऱ्यो भने त्यतिनै घाटा (loss) हुनेछ। त्यसहो भने, बस्तुको लागत मूल्य (cost price) कति थियो?

Ans: 1623 रूपियाँ

78. एउटा छात्रावासमा 35 जना विद्यार्थीहरू थिए। यदि विद्यार्थीहरूको संख्या 7 जनाले बृद्धि (increase) भयो भने, तब मेसको खर्चमा प्रतिदिन 42 रूपियाँको बृद्धि हुन्छ, जबकि प्रति व्यक्तिको औसत (average) खर्च 1 रूपियाँले घटछ (decrease)। त्यसोभा प्रतिदिन पहिलाको औसत खर्च कति थियो?

Ans: 420 रूपियाँ

79. A, B अनि C ले एउटा संयुक्त निवेशमा भागीदारी गरे। A ले एक तिहाई (one-third) पूँजीको (capital) योगदान गर्दछ जबकि B ले A र C को बराबर योगदान गर्दछ। यदि बर्षको अन्तमा 900 रूपियाँको लाभ (profit) भयो भने C को लाभ कति हो?

Ans: 150 रूपियाँ

80. 8 cm ব্যাসার্ধ (radius) বিশিষ্ট একটি লোহার গোলক (sphere)-কে গলিয়ে কতগুলি 1 cm ব্যাসার্ধের গোলক পাওয়া যাবে?

Ans: 512

81. দুটি সংখ্যার যোগফল (sum) 27 এবং গুণফল (product) 182 হলে, ছোট (smaller) সংখ্যাটি কত?

Ans: 13

82. 6টি সংখ্যার গড় (average) যদি 17 হয় তবে সংখ্যাগুলির যোগফল (sum) কত?

Ans: 102

83. যদি $x \tan 45° \sin 30° = \cos 30° \tan 30°$ হয় তবে x-এর মান কত?

Ans: 1

80. 8 cm त्रिज्याको (radius) ठोस फलामको गोलो (sphere) पिग्लाएर कतिवटा 1 cm को त्रिज्या (sphere) बनाउन सकिन्छ?

Ans: 512

81. दुई संख्याको योगफल (sum) 27 हो भने गुणफल (product) 182 हुनेछ। सानो (smaller) संख्या कति हो?

Ans: 13

82. यदि 6 संख्या को औसत (average) 17 हो भने संख्याहरूको योग (sum) कति हुनेछ?

Ans: 102

83. यदि $x \tan 45° \sin 30° = \cos 30° \tan 30°$ भएको खण्डमा x को मोल कति हो?

Ans: 1

84. কোনো আসল (principal) সরল সুদে (simple interest) 20 বছরে 3 গুণ (times) হলে, ওই আসল একই সুদের হারে (rate of interest) কত বছরে দ্বিগুণ (double) হবে?

Ans: 10 বছর

85. দুটি সংখ্যার অনুপাত (ratio) 5 : 8 এবং তাদের অন্তর (difference) 69 হলে, বড় (greater) সংখ্যাটি কত?

Ans: 184

86. কোনো দোকানদার কী অনুপাতে (ratio) প্রতি কেজি 15 টাকা ও প্রতি কেজি 12 টাকা দামের ডাল মিশ্রণ করে প্রতি কেজি ডাল 16·50 টাকায় বিক্রি করলে তার 20% লাভ হবে?

Ans: 7 : 5

87. 710 টাকা এমনভাবে A, B ও C-এর মধ্যে ভাগ (divide) করা হল, যাতে A, B-এর থেকে 40 টাকা বেশি পায় এবং C, A-এর থেকে 30 টাকা বেশি পায়, তবে C কত টাকা পাবে?

Ans: 270 টাকা

84. साधारण ब्याजको दश्का (simple interest) कुनै आसल (principal) 20 बर्षमा 3 गुणा (times) हुन्छ भने, कति बर्षमा त्यही ब्याजको दरले (rate of interest) त्यस आसलको वृद्धि दुई गुणा (double) हुनेछ?

Ans: 10 बर्ष

85. दुई संख्या को अनुपात (ratio) 5 : 8 हो र तिनीहरूको अन्तर (difference) 69 हो भने, ठूलो (greater) संख्या कति हो?

Ans: 184

86. कुनै एक जना दोकानदारले कति अनुपातमा (ratio) क्रमश 15 रूपियाँ अनि 12 रूपियाँ प्रति किलो मूल्यको दालहरूलाई मिश्रण गरि 16·50 रूपियाँ प्रतिकिलोमा विक्रि गऱ्यो भने 20% को मुनाफा हुनेछ?

Ans: 7 : 5

87. 710 रूपियाँ लाई A, B र C मा यसरी विभाजित (divide) गरिएको थियो कि A सँग B भन्दा 40 रूपियाँ बढी छ र C सँग A भन्दा 30 रूपियाँ बढी छ। C को भाग कति थियो?

Ans: 270 रूपियाँ

88. একটি বিড়ালের 5 লাফ যেতে যে সময় লাগে সেই সময়ে একটি কুকুর 4 লাফ যায়, কিন্তু কুকুরের 3 লাফ বিড়ালের 4 লাফের সমান। বিড়াল ও কুকুরটির দ্রুতির (speed) অনুপাত (ratio) কত?

Ans: 15 : 16

89. 15,000 টাকার 2 বছরে একই সুদের হারে (rate of interest) যৌগিক সুদ (compound interest) এবং সরল সুদের (simple interest) অন্তর (difference) হল 96 টাকা। সুদের হার বার্ষিক কত ছিল?

Ans: 8%

90. ABC ত্রিভুজের (triangle) O পরিবৃত্তের কেন্দ্র (circumcentre) এবং $\angle BAC = 50^\circ$ হলে, $\angle OBC = ?$

Ans: 40°

91. অজয় ও অনিল একটি যৌথ ব্যাবসার অংশীদার। অজয় ব্যবসায় 8000 টাকা 8 মাসের জন্য নিয়োগ করে এবং অনিল বাকি 4 মাসের জন্য টাকা নিয়োগ করে। বৎসরান্তে অনিল যদি লাভের (profit) 20% পায় তবে অনিল কত টাকা নিয়োগ (invest) করেছিল?

Ans: 4000 টাকা

88. एउटा बिरालोले जति समय 5 पटक उफ्रनुमालिन्छ कुकुरले त्यही समयमा 4 पटक उफ्रिन्छ। तर कुकुरको 3 पटकको उफ्राइ बराबर बिरालोको 4 पटक हुनेछ। बिरालो र कुकुरको गतिको (speed) अनुपात (ratio) कति हो?

Ans: 15 : 16

89. ब्याज (interest) को एउटै दरमा, 15,000 रूपियाँमा 2 बर्ष को लागी चक्रवृद्धि ब्याज (compound interest) र साधारण ब्याज (simple interest) को बीच को फरक (difference) 96 रूपियाँ हो भने, बार्षिक ब्याज दर कति हुनेछ?

Ans: 8%

90. ABC को त्रिकोणमा (triangle), O चाहिँ परिवृत्त केन्द्र (circumcentre) र एसको कोण $\angle BAC = 50^\circ$ हो भने, कोण $\angle OBC = ?$

Ans: 40°

91. अजय र अनिल को संयुक्त भागीदारीमा, अजयले 8000 रूपियाँ 8 महिनाको लागि निवेश गऱ्यो अनि अनिलले बाकि 4 महिनाको लागि निवेश गरे। वर्षको अन्तमा कुल मुनाफा मध्ये, अनिलले 20% को नाफा (profit) पायो भने, अनिलले कति रूपियाँ निवेश (invest) गरेका थिए?

Ans: 4000 रूपियाँ

92. কোনো ঘনকের (cube) প্রতিটি বাহু (side) যদি 10% করে কমানো (decrease) হয়, তবে তার পার্শ্বতল (surface area) কত শতাংশ (per cent) কমবে?

Ans: 19%

93. দুটি সংখ্যার ল.সা.গু. (LCM) এবং গ.সা.গু. (HCF) হল যথাক্রমে 315 এবং 7। যদি একটি সংখ্যা 35 হয় তবে অপর সংখ্যাটি কত?

Ans: 63

94. $\left(999\frac{1}{7}+999\frac{2}{7}+999\frac{3}{7}+999\frac{4}{7}+999\frac{5}{7}+999\frac{6}{7}\right)=?$

Ans: 5997

95. কোনো সংখ্যার 25%-এর সাথে 150-এর 30% যোগ (sum) করলে 75 হয়। সংখ্যাটি কত?

Ans: 120

92. यदि एक घनको (cube) प्रत्येक पक्षमा (side) 10% घटायो (decrease) भने, एक सतहको क्षेत्रमा (surface area) कति कमि हुनेछ (in per cent)?

Ans: 19%

93. दुईवटा पूर्ण राशिको ल.सा.गु. (LCM) र ग.सा.गु. (HCF) क्रमश 315 र 7 छन्। यदि एउटा संख्या 35 हो भने, अर्को संख्या कति हो?

Ans: 63

94. $\left(999\frac{1}{7}+999\frac{2}{7}+999\frac{3}{7}+999\frac{4}{7}+999\frac{5}{7}+999\frac{6}{7}\right)=?$

Ans: 5997

95. कुनै एउटा संख्याको 25% र 150 को 30% को योगफल (sum) 75 हो भने, संख्या कति थियो?

Ans: 120

96. কোনো নল দিয়ে একটি জলাধারের এক তৃতীয়াংশ (one third) 3 মিনিটে খালি করা যায়। $7\frac{1}{2}$ মিনিটে ওই জলাধারটির কত অংশ খালি করা যাবে?

Ans: $\frac{5}{6}$

97. পিতার বর্তমান বয়স পুত্রের বয়সের 6 গুণ। 6 বছর পরে পিতার বয়স যদি পুত্রের বয়সের 3 গুণ হয়, তবে পিতার বর্তমান বয়স কত?

Ans: 24 বছর

98.

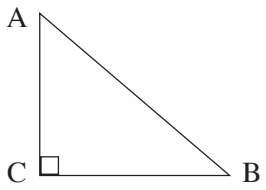

নীচের ত্রিভুজে (triangle), যদি AC = 20 মিটার, AB = x মিটার এবং BC = $(50 - x)$ মিটার হয়, তবে AB = ?

Ans: 29 মিটার

96. एउटा कलले 3 मिनेटमा एउटा ट्यांकको एक तिहाई भाग (one third) खालि गर्न सक्छ भने, $7\frac{1}{2}$ मिनेटमा ट्यांकिको कति भाग खालि गर्न सकिन्छ?

Ans: $\frac{5}{6}$

97. बुबाको वर्तमान उमेर उनको छोराको भन्दा 6 गुणा छ। यदि 6 बर्ष बाद, बुबाको उमेर छोराको उमेर भन्दा 3 गुणा भयो भने, बुबाको बर्तमान उमेर कति हो?

Ans: 24 बर्ष

98.

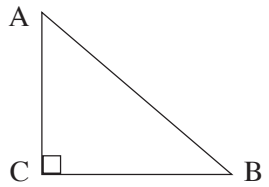

दिइएको त्रिकोणमा (triangle), यदि AC = 20 m, AB = x m, र BC = $(50 - x)$ m, तब AB = ?

Ans: 29 m

99. কোনো টাকা তার $\frac{1}{7}$ অংশ (part) বৃদ্ধি (increase) পেয়ে 40 টাকা হলে, মূল টাকার পরিমাণ কত ছিল?

Ans: 35 টাকা

100. X একাকী একটি কাজ 20 দিনে করতে পারে। আবার B একা সেই কাজ 30 দিনে সম্পূর্ণ করে। দুজনে একসাথে কাজ করলে ওই কাজ কতদিনে সম্পন্ন হবে?

Ans: 12 দিন

99. कुनै रूपियाँको $\frac{1}{7}$ भाग (part) बृद्धि 40 रूपियाँ हुन्छ भने, मोठ धनराशि कति थियो?

Ans: 35 रूपियाँ

100. X लाई एकलै काम गर्न 20 दिन लाग्छ भने, B लाई 30 दिन लाग्छ। X र B ले सँगै काम गऱ्यो भने कति दिन लाग्छ?

Ans: 12 दिन